www.talamidi.com تم تحميل هذا الملف من موقع تلاميذي

EXERCICE 1

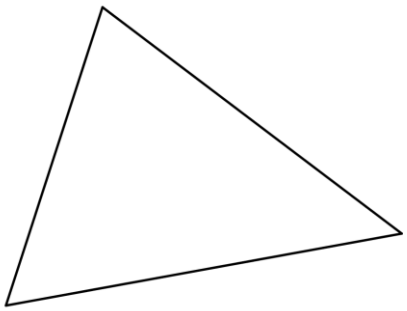

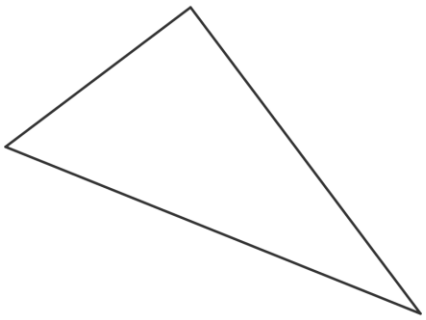

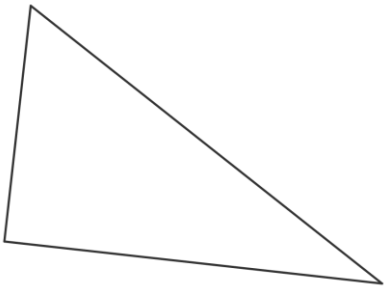

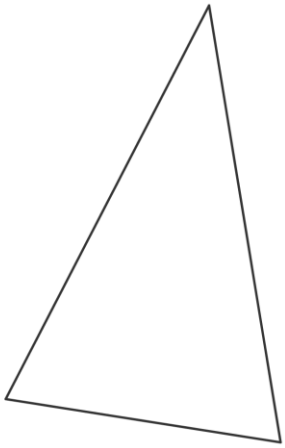

Construire les cercles circonscrits à ces 4 triangles.

EXERCICE 2

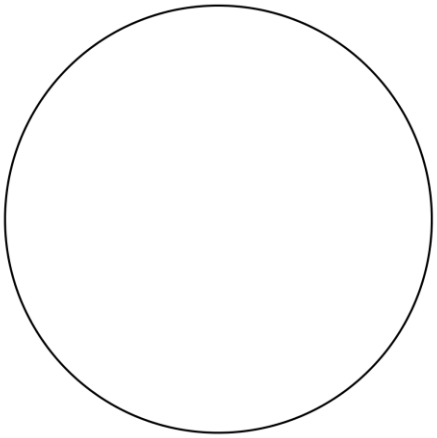

Retrouver le centre de ce cercle :

EXERCICE 3

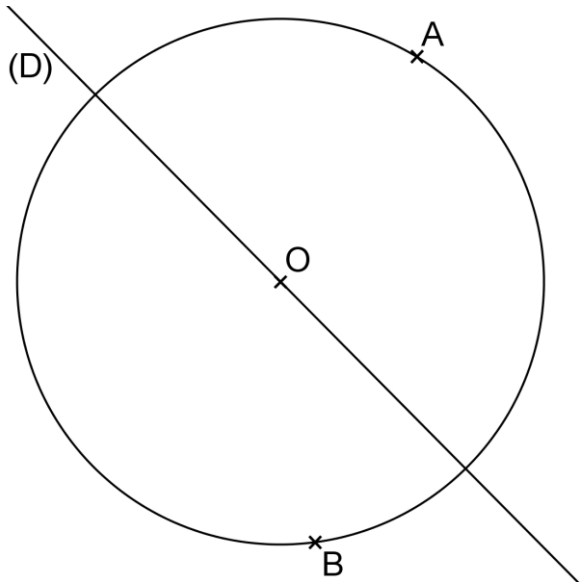

Placer le point C pour que le cercle soit circonscrit au triangle, sachant que (D) est la médiatrice du côté [BC] :

EXERCICE 4

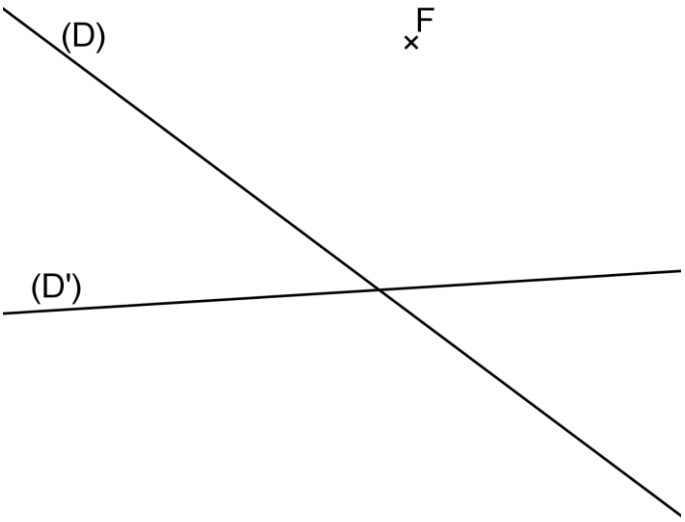

Construire le triangle FGH dont (D) et (D') sont des médiatrices :